هذا الملف تم تحميله من موقع : Talamid.ma

Les lentilles minces
العدسات الرقيقة

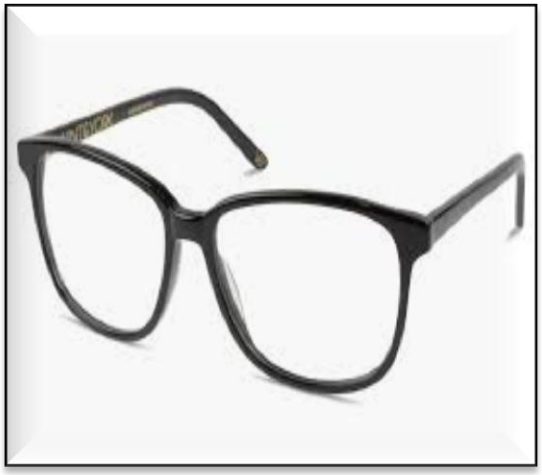

Pr , EL HABIB

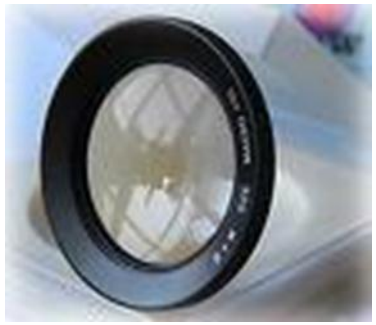

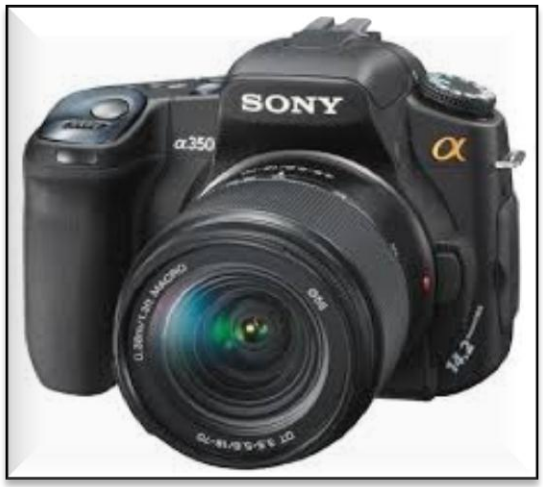

للمزيد من الملفات قم بزيارة الموقع : Talamid.ma

هذا الملف تم تحميله من موقع : Talamid.ma

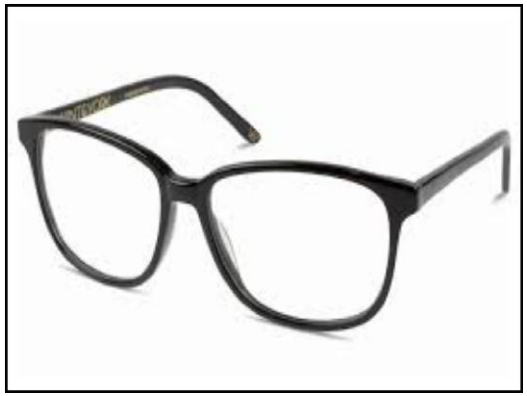

Lunettes

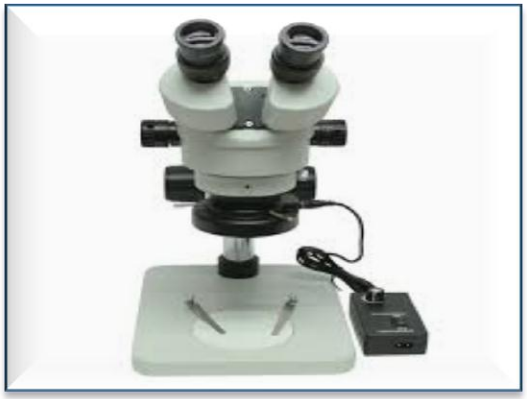

microscope

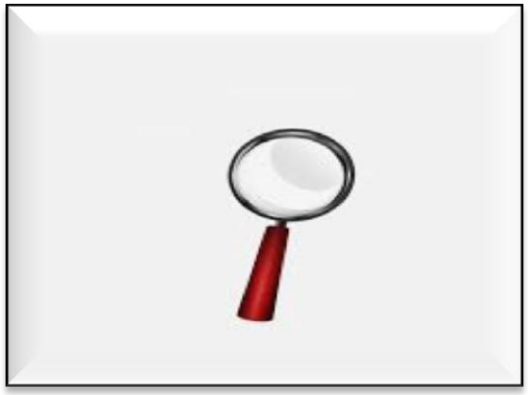

loupe

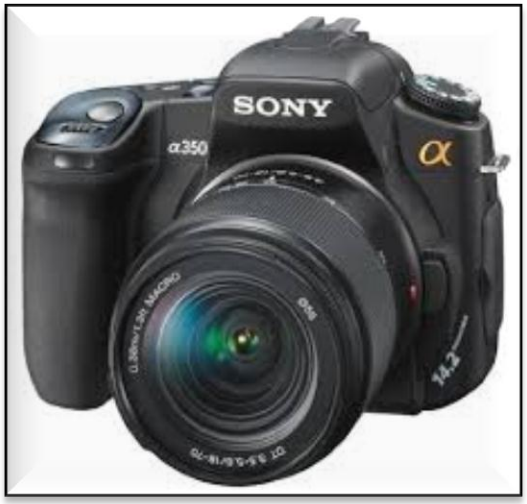

camera

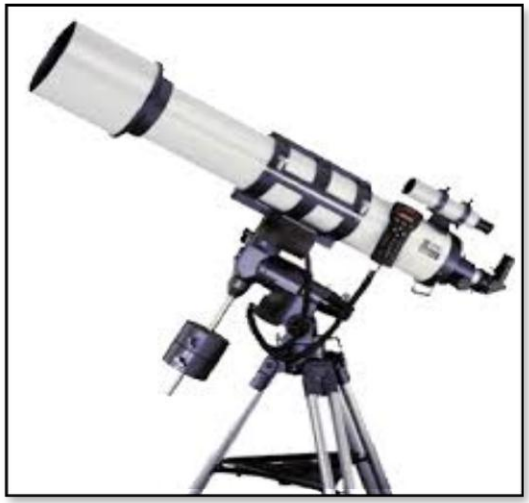

télescope

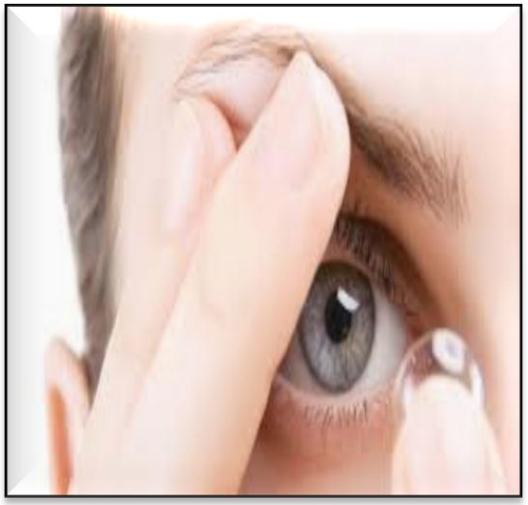

lentille

للمزيد من الملفات قم بزيارة الموقع : Talamid.ma

هذا الملف تم تحميله من موقع : Talamid.ma

- Qu'est-ce qu'une lentille ? Et quels sont les différents types de lentilles ?
- Quels sont les caractéristiques et les propriétés d'une lentille mince convergente ?
- Comment obtenir, avec une lentille convergente, une image nette d'un objet ?

للمزيد من الملفات قم بزيارة الموقع : Talamid.ma

هذا الملف تم تحميله من موقع : Talamid.ma

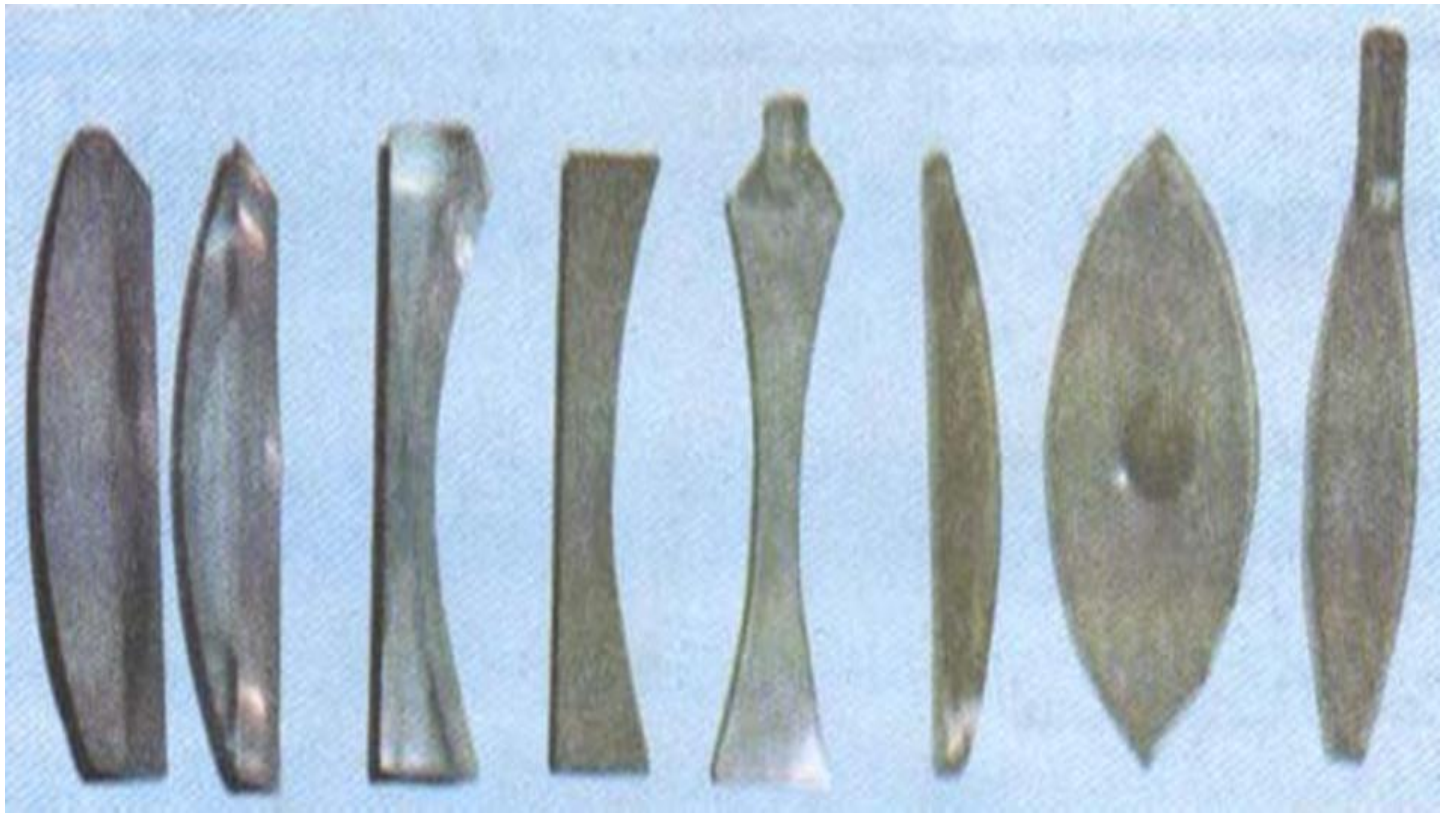

للمزيد من الملفات قم بزيارة الموقع : Talamid.ma

هذا الملف تم تحميله من موقع : Talamid.ma

2. Les types de lentilles :

Il existe deux sortes de lentilles : lentilles convergentes et les lentilles divergentes.

a.

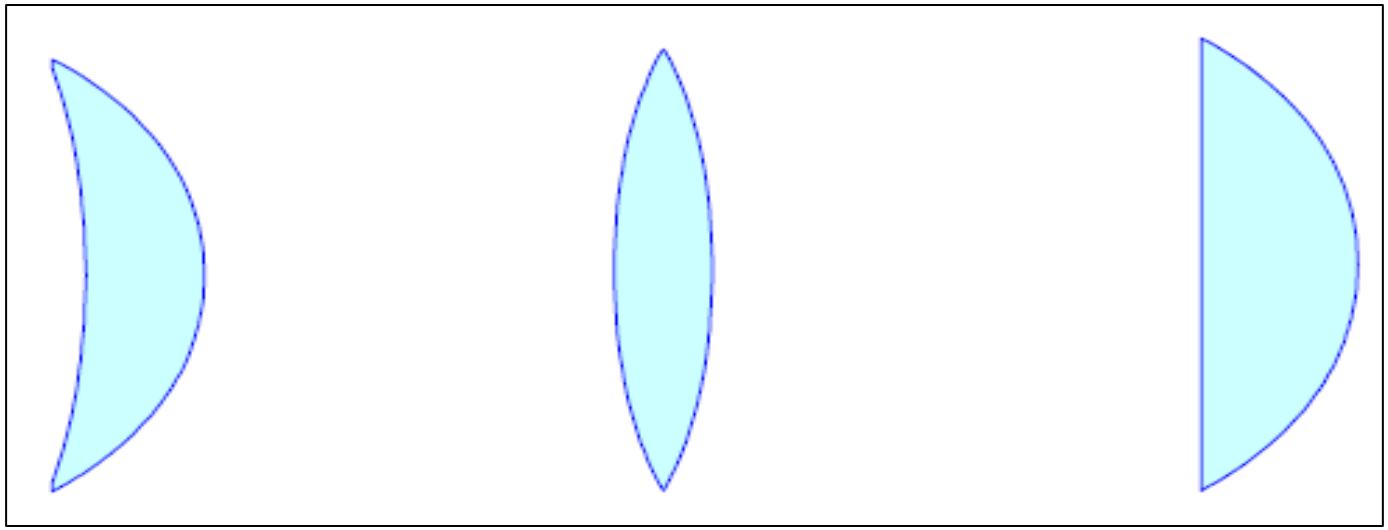

Les lentilles convergentes

للمزيد من الملفات قم بزيارة الموقع : Talamid.ma

هذا الملف تم تحميله من موقع : Talamid.ma

I- Les types des lentilles :

1.Deffinition :

- Une lentille est formée d’une matière transparente (verre ou plastique) rigide, délimitée par deux surfaces lisses dont l’une au moins est sphérique. L’épaisseur au centre de la lentille est différente de celle aux bords.
- Les lentilles sont présentes dans les appareils d'optique les plus courants comme les lunettes astronomiques, les microscopes, les objectifs d'appareil photo, les jumelles. loupe ……

للمزيد من الملفات قم بزيارة الموقع : Talamid.ma

هذا الملف تم تحميله من موقع : Talamid.ma

- Les lentilles convergentes sont plus minces à leurs extrémités qu'en leur centre.
- (ici c’est celle qui est plus épaisse au centre et bords minces).

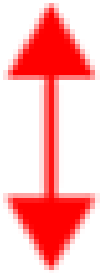

- Le symbole d’une lentille convergente est :

للمزيد من الملفات قم بزيارة الموقع : Talamid.ma

هذا الملف تم تحميله من موقع : Talamid.ma

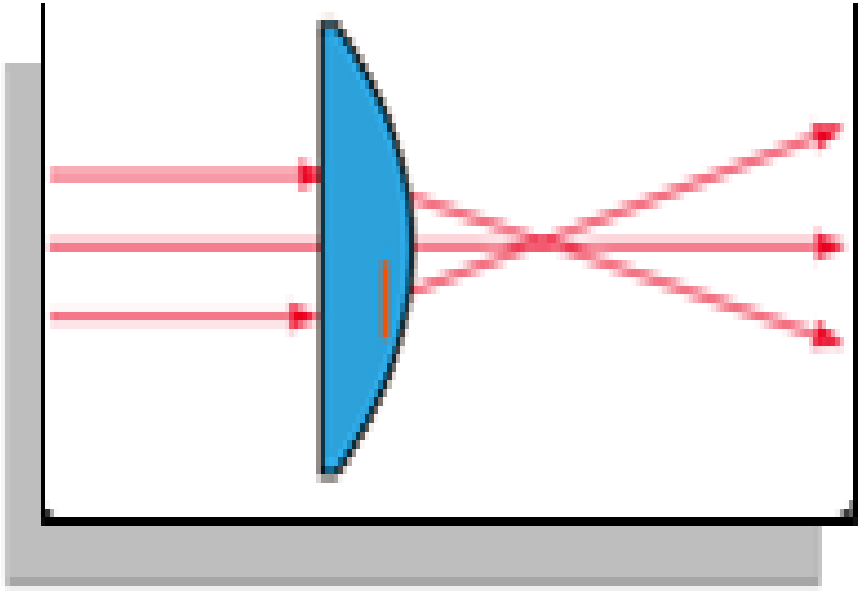

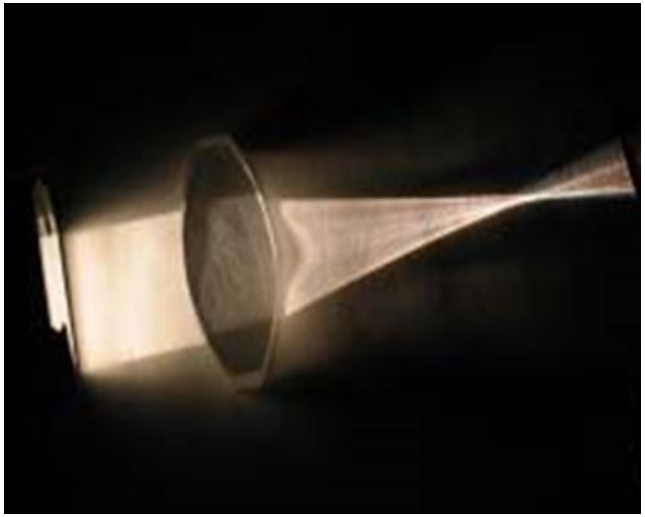

- Après avoir traversé la lentille convergente, les rayons lumineux se rejoignent (convergent) en un point(les rayons se rapproche les uns des autres)

للمزيد من الملفات قم بزيارة الموقع : Talamid.ma

هذا الملف تم تحميله من موقع : Talamid.ma

b.

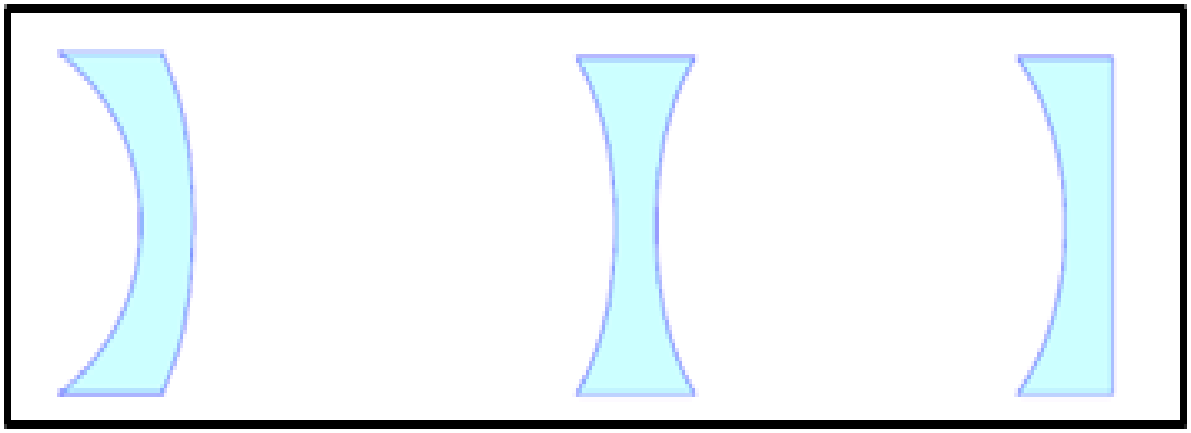

Les lentilles divergentes

- Les lentilles divergentes sont plus larges au niveau de leurs extrémités qu'en leur centre (bords épais)

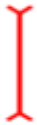

- Le symbole d’une lentille divergente est :

للمزيد من الملفات قم بزيارة الموقع : Talamid.ma

هذا الملف تم تحميله من موقع : Talamid.ma

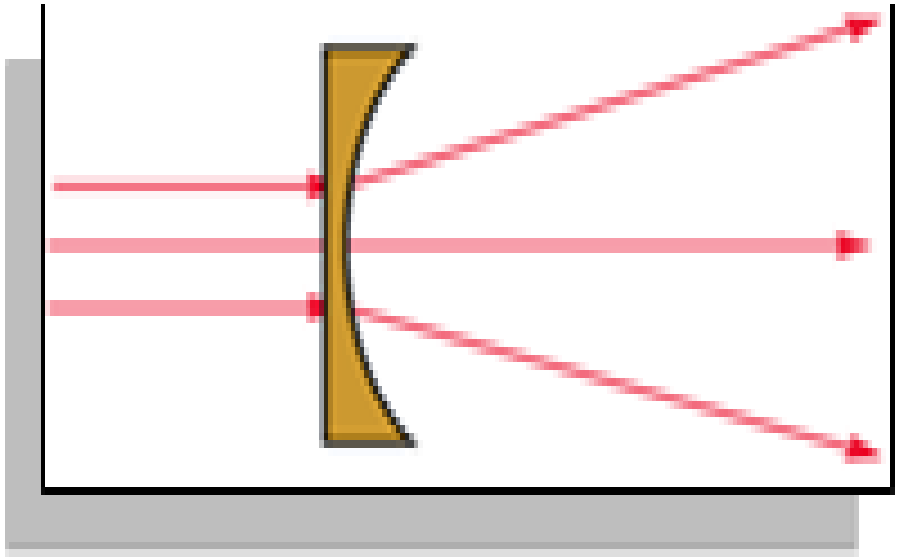

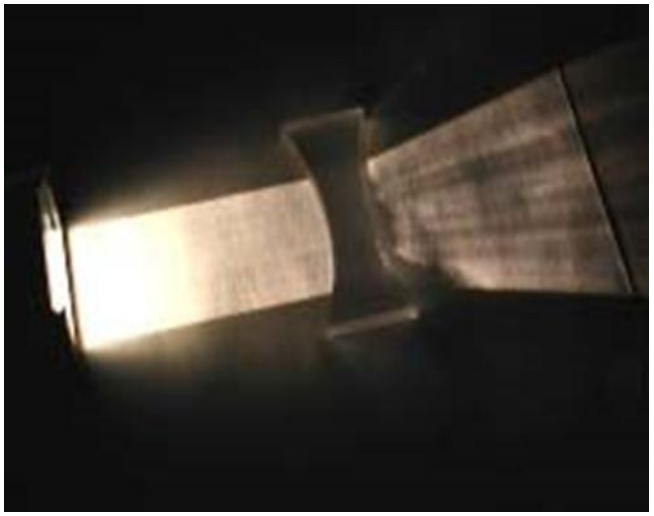

- Après avoir traversé la lentille divergente, les rayons lumineux s'écartent (divergent)

للمزيد من الملفات قم بزيارة الموقع : Talamid.ma

هذا الملف تم تحميله من موقع : Talamid.ma

3.

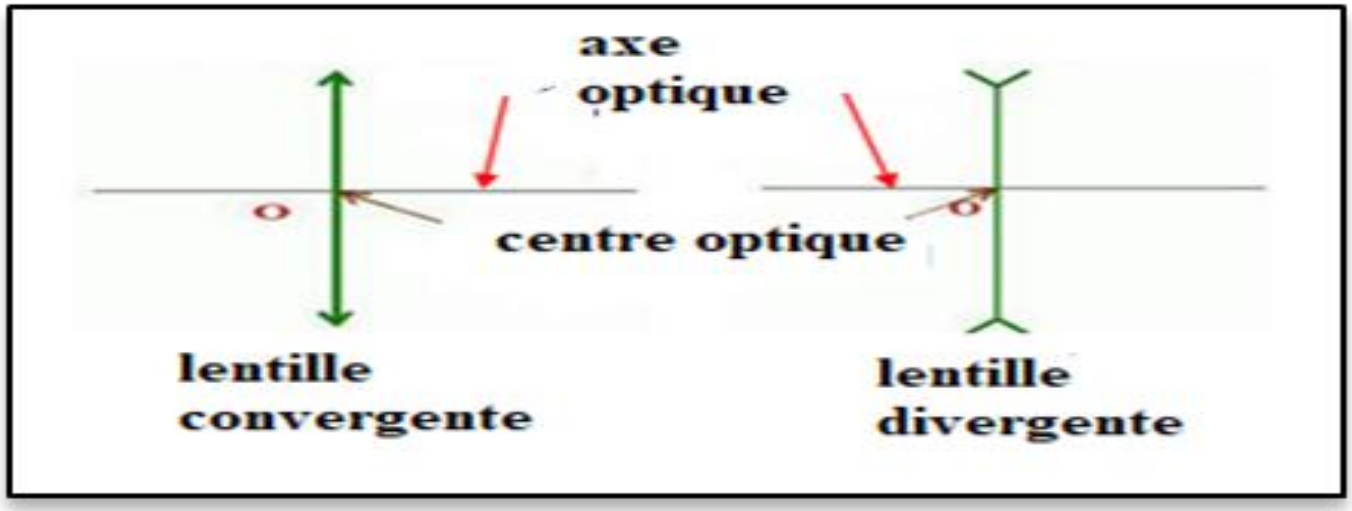

Schéma d'une lentille :

- **Le centre optique : est le centre de symétrie De la lentille**
- **L'axe optique : La droite passant par le centre optique et perpendiculaire au plan de la lentille**

للمزيد من الملفات قم بزيارة الموقع : Talamid.ma

هذا الملف تم تحميله من موقع : Talamid.ma

III. les propriétés des lentilles convergentes :

1. Foyer principal image

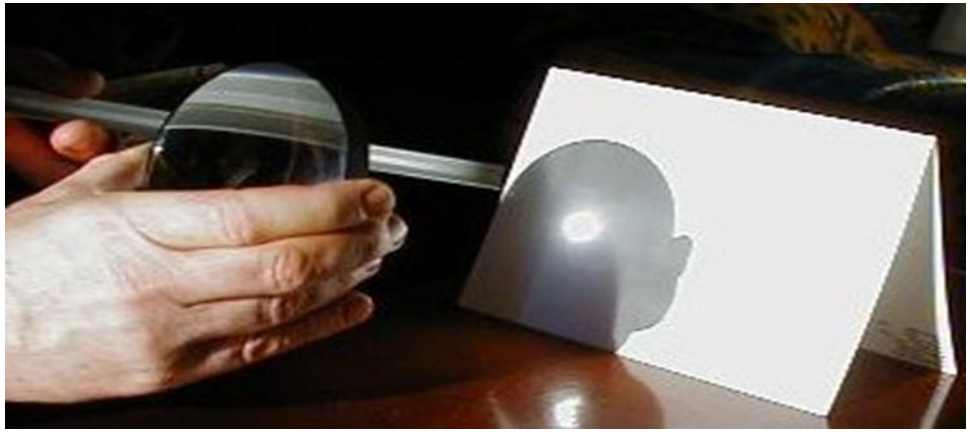

- F’ : foyer image : le point d’intersection des rayons lumineuse
- F’ : foyer objet : symétrie de F’ par rapport au centre optique

للمزيد من الملفات قم بزيارة الموقع : Talamid.ma

هذا الملف تم تحميله من موقع : Talamid.ma

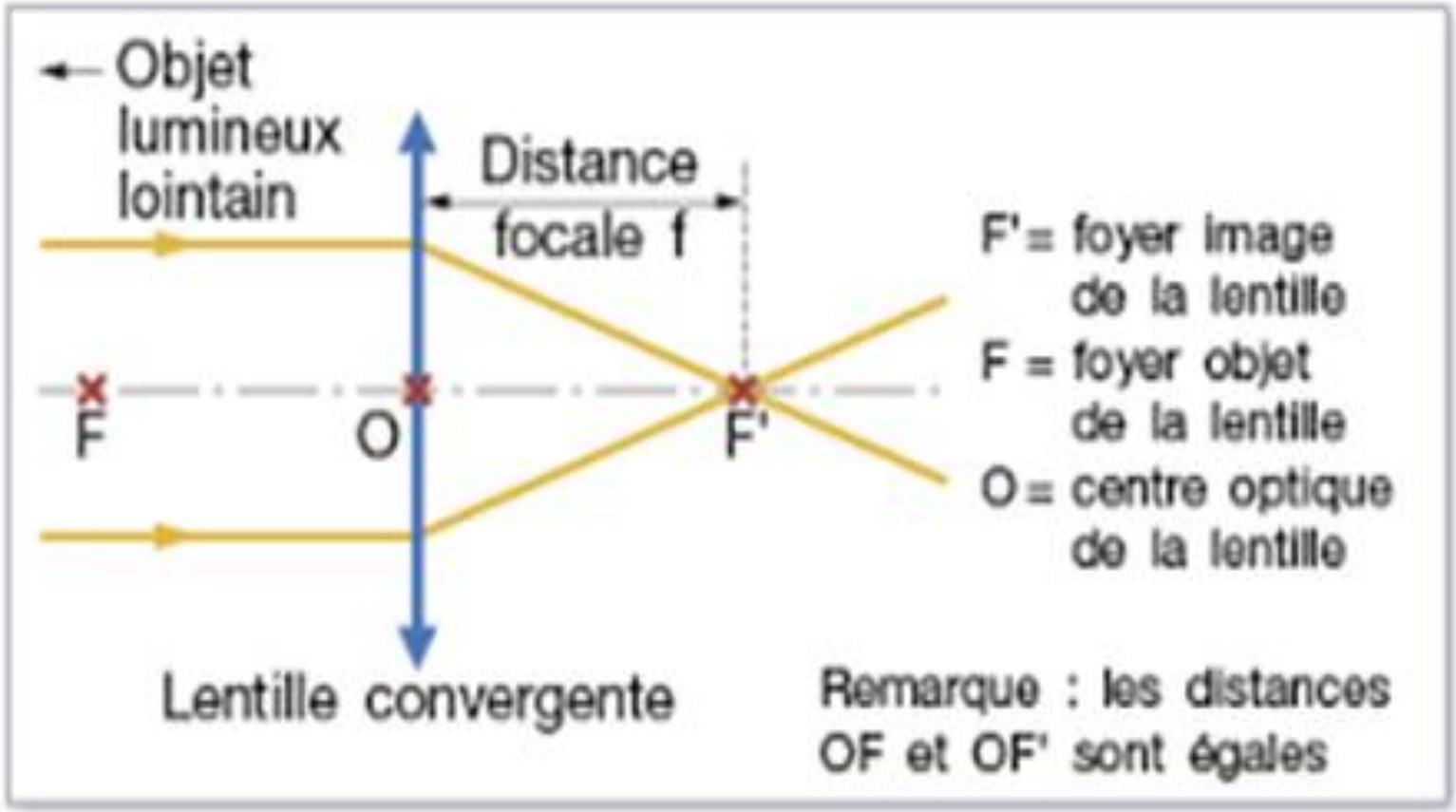

للمزيد من الملفات قم بزيارة الموقع : Talamid.ma

هذا الملف تم تحميله من موقع : Talamid.ma

2. La distance focale :

- C’est la distance entre le centre optique O et le foyer image F’ qu’on la note par f. son unité est le mètre m

$$f = OF = OF'$$

للمزيد من الملفات قم بزيارة الموقع : Talamid.ma

هذا الملف تم تحميله من موقع : Talamid.ma

B . Observation et conclusion :

- On dit que la lentille L_1 et plus convergente que la lentille L_2
- On définit la vergence comme étant l'inverse de la distance focale. Elle s'exprime en m^{-1} ou encore en dioptrie noté **δ**

$$C = \frac{1}{f}$$

Et

$$f = \frac{1}{C}$$

للمزيد من الملفات قم بزيارة الموقع : Talamid.ma

هذا الملف تم تحميله من موقع : Talamid.ma

3.La vergence C

a . Expérience :

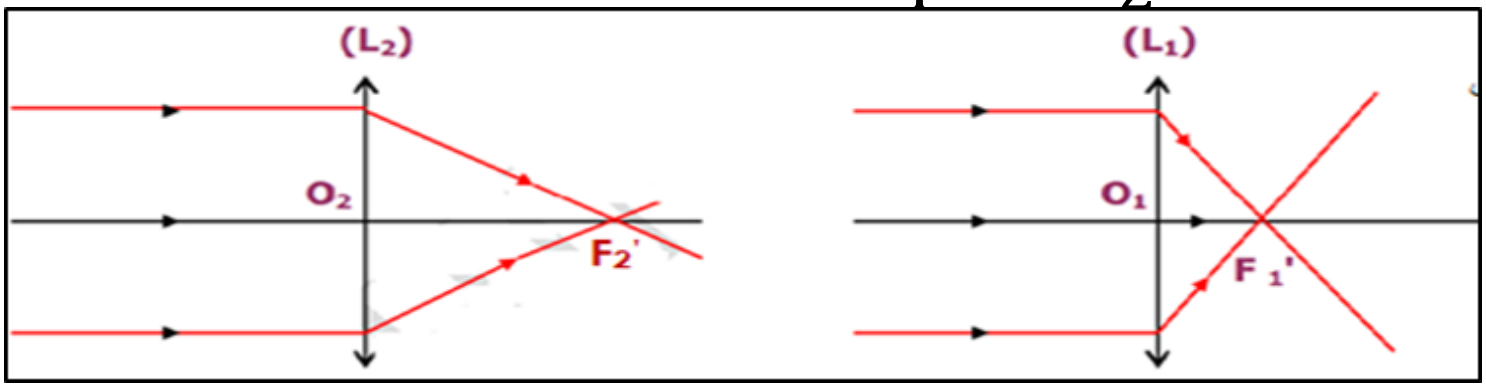

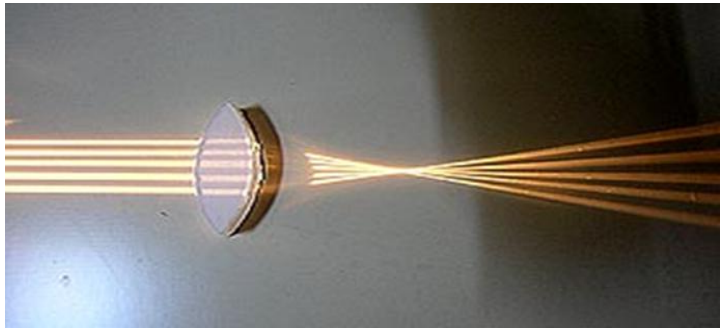

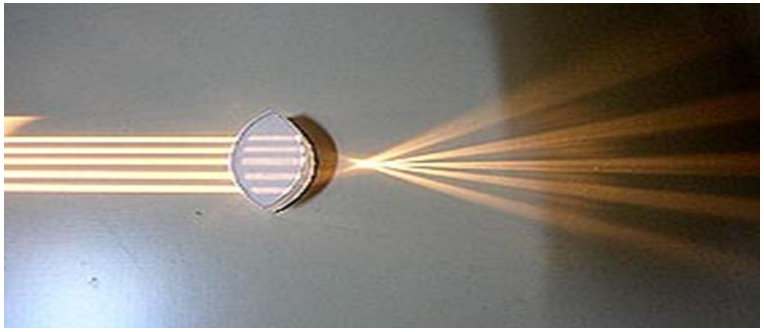

On utilise deux lentilles L_1 et L_2

للمزيد من الملفات قم بزيارة الموقع : Talamid.ma

هذا الملف تم تحميله من موقع : Talamid.ma

4.

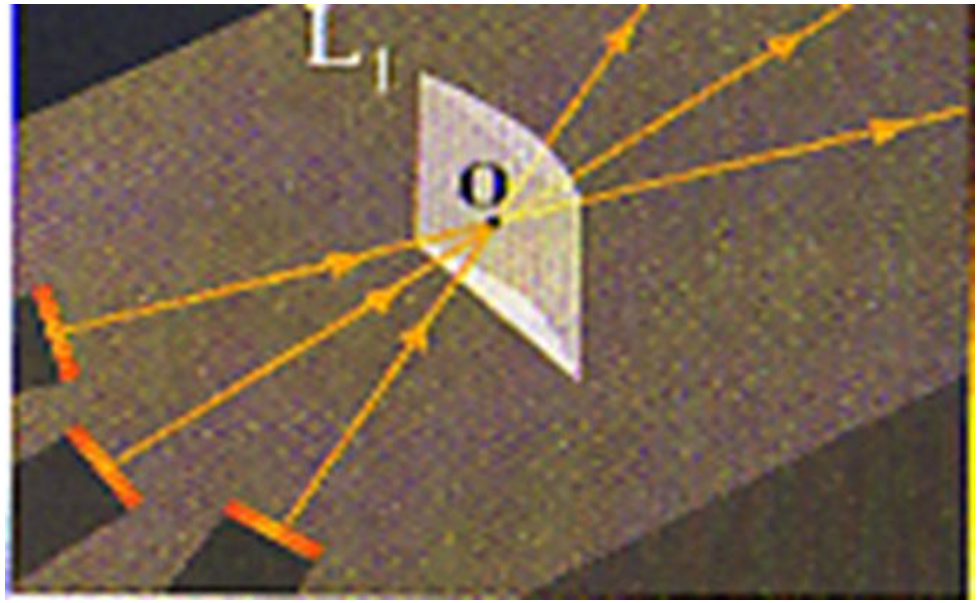

Les rayons lumineux à travers une lentille convergente :

للمزيد من الملفات قم بزيارة الموقع : Talamid.ma

هذا الملف تم تحميله من موقع : Talamid.ma

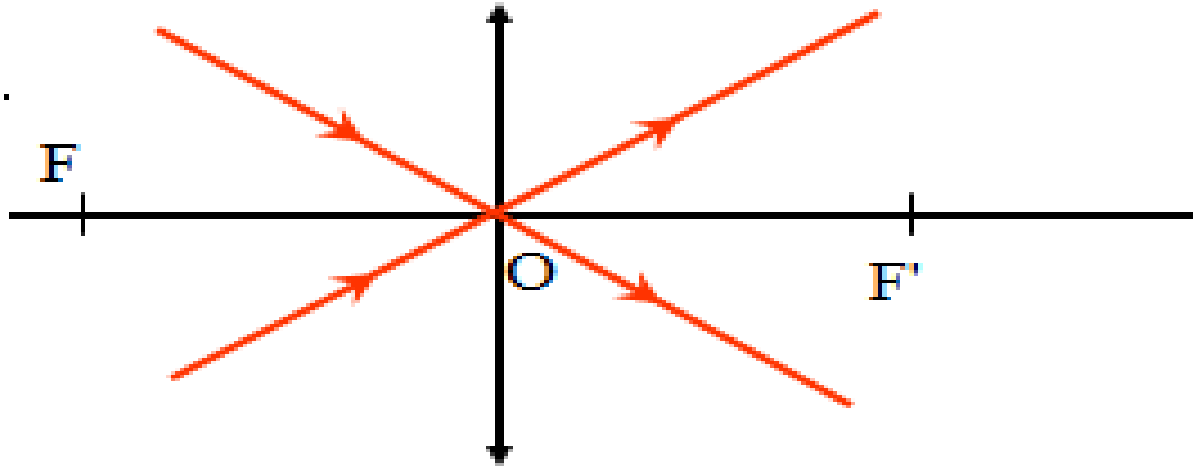

schéma -a-

للمزيد من الملفات قم بزيارة الموقع : Talamid.ma

هذا الملف تم تحميله من موقع : Talamid.ma

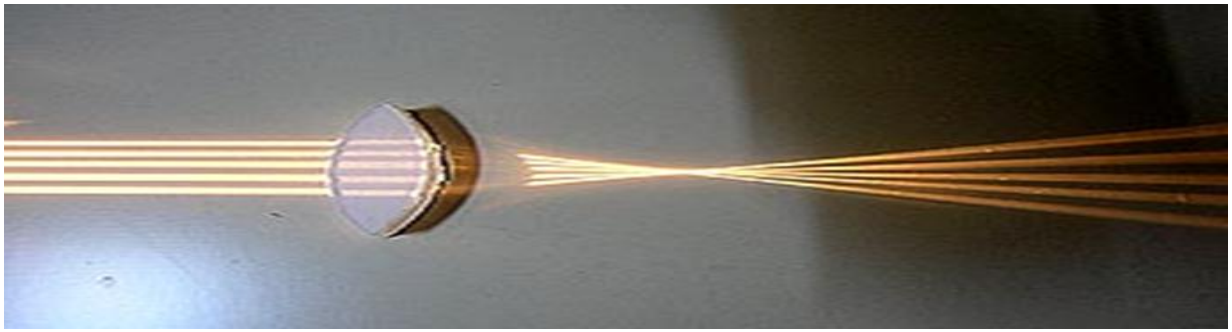

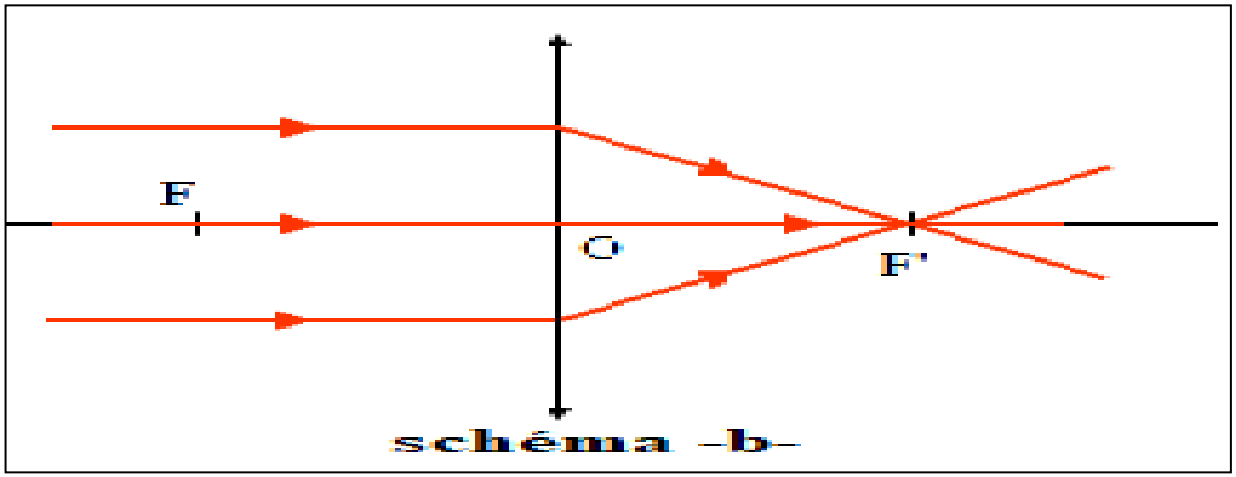

للمزيد من الملفات قم بزيارة الموقع : Talamid.ma

هذا الملف تم تحميله من موقع : Talamid.ma

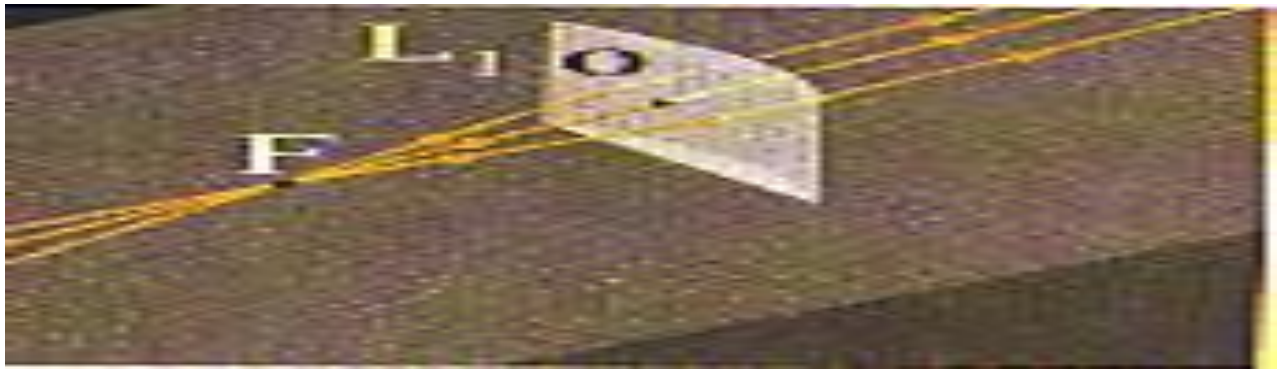

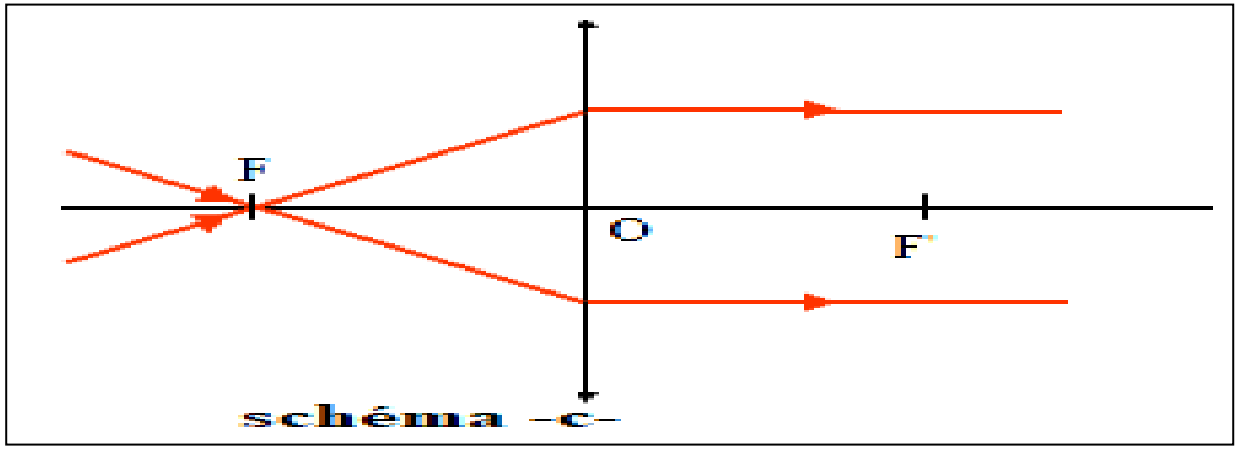

للمزيد من الملفات قم بزيارة الموقع : Talamid.ma

هذا الملف تم تحميله من موقع : Talamid.ma

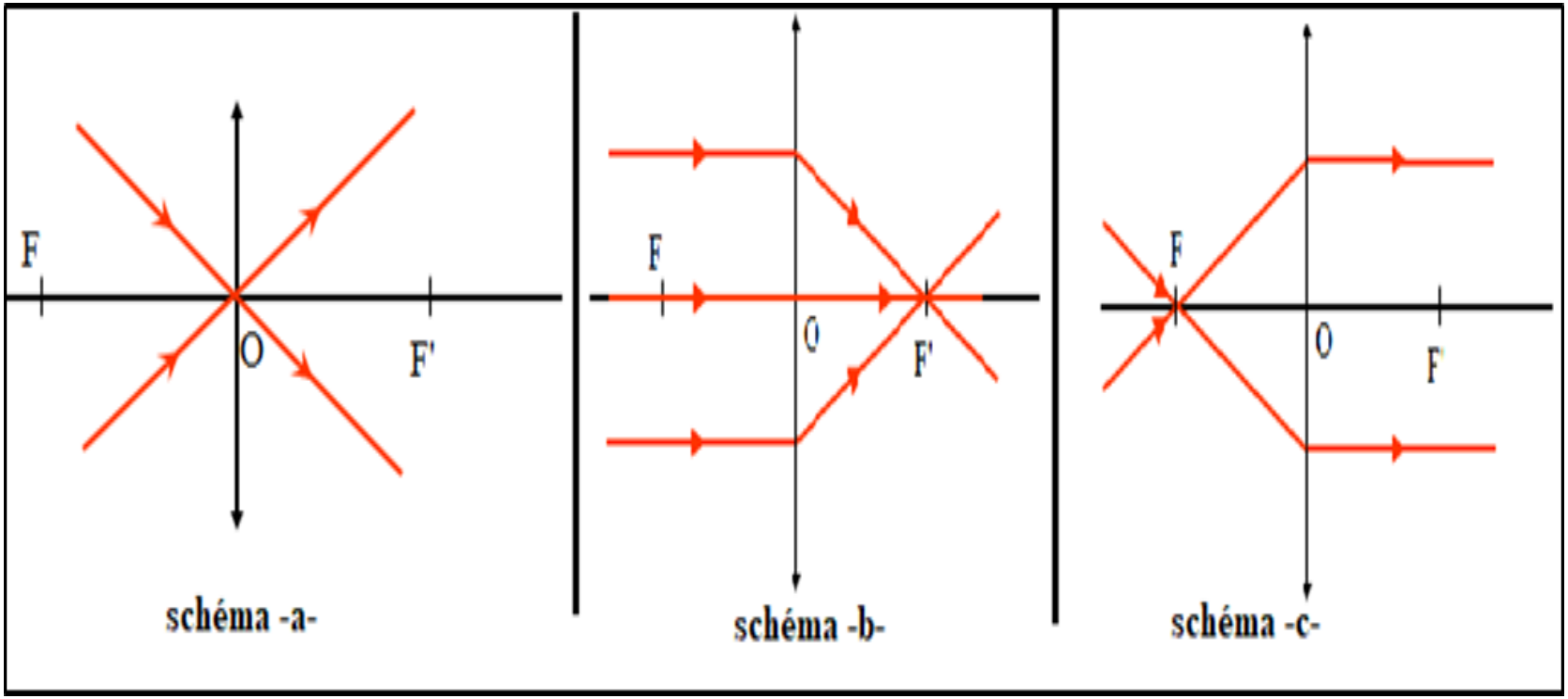

للمزيد من الملفات قم بزيارة الموقع : Talamid.ma

هذا الملف تم تحميله من موقع : Talamid.ma

- tous rayon lumineux passant par le centre optique d'une lentille (noté O) n'est pas dévié. (schéma –a-)
- Tous rayons lumineux parallèle à l'axe optique passant par le foyer image F'. après avoir Traversé la lentille. (Schéma –b-)
- Tous rayons passant par le foyer images passant parallèles après avoir traversé la lentille. (schéma –c-)

للمزيد من الملفات قم بزيارة الموقع : Talamid.ma

هذا الملف تم تحميله من موقع : Talamid.ma

Exercice d'application 1 :

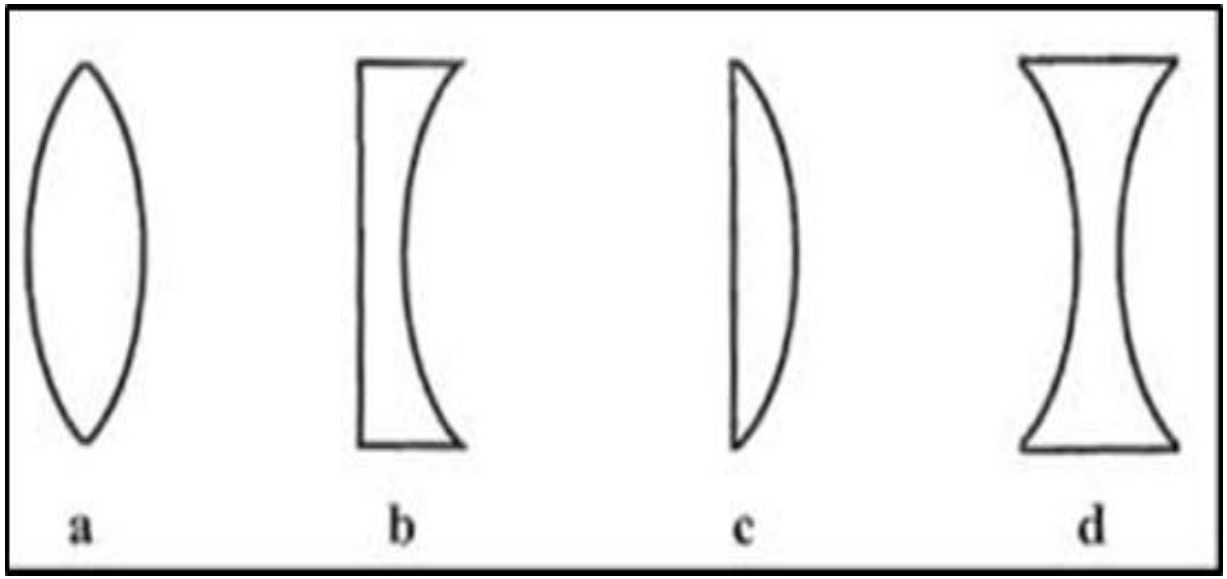

- Parmi les lentilles représentées ci-dessous celles Qui sont convergentes de celles qui sont divergentes. Justifier votre repense.

للمزيد من الملفات قم بزيارة الموقع : Talamid.ma

هذا الملف تم تحميله من موقع : Talamid.ma

Exercice d'application 2 :

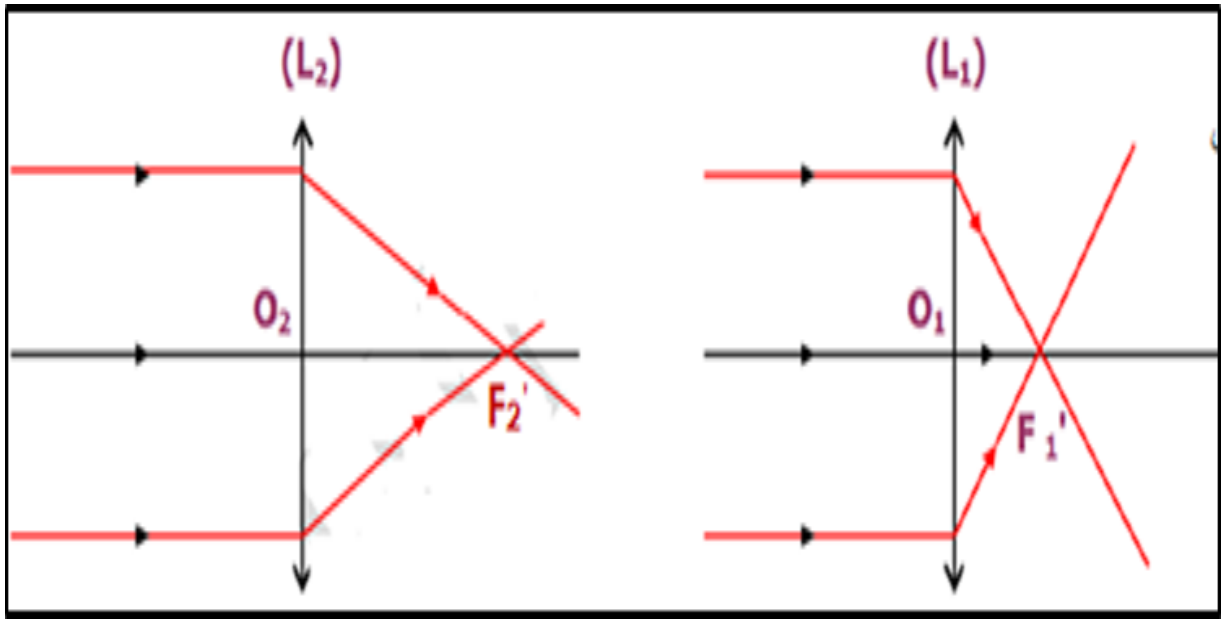

- Quelle est la lentille la plus convergente :

للمزيد من الملفات قم بزيارة الموقع : Talamid.ma

هذا الملف تم تحميله من موقع : Talamid.ma

Exercice d'application 3 :

- Soit deux lentilles L_1 et L_2 de distances focales respectives 5 cm et 10 cm.

1. Calculer la vergence de la lentille L_1
2. Calculer la vergence de la lentille L_2
3. Quelle est la lentille la plus convergente ?justifier votre repense ?

للمزيد من الملفات قم بزيارة الموقع : Talamid.ma

هذا الملف تم تحميله من موقع : Talamid.ma

Exercice d'application 4 :

- Soit deux lentilles L_1 et L_2 de vergences respectives 20 δ et 50 δ

1. Calculer la distance focale de lentille L_1
2. Calculer la distance focale de lentille L_2
3. Quelle est la lentille la plus convergente ?justifier votre repense ?
4. tracer le schéma des rayons à travers chaque lentilles L_1 et L_2

للمزيد من الملفات قم بزيارة الموقع : Talamid.ma